Ciências ULisboa

Faculdade de Ciências da Universidade de Lisboa

PRÁTICAS DE CARTOGRAFIA

DEGGE – LICENCIATURA EM ENGENHARIA GEOESPACIAL

2019/2020

ALGUNS CONCEITOS

SISTEMAS DE REFERÊNCIA ADOTADOS EM PORTUGAL

Direção-Geral do Território (DGT)

http://www.dgterritorio.pt/cartografia_e_geodesia/geodesia/sistemas_de_referencia/

Portugal Continental	
ED50 - European Datum 1950 (Obsoleto - Substituído pelo sistema PT-TM06-ETRS89) **Bessel Datum Lisboa** (Obsoleto - Substituído pelo sistema PT-TM06-ETRS89) **Datum Lisboa** (Obsoleto - Substituído pelo sistema PT-TM06-ETRS89) **Datum 73** (Obsoleto - Substituído pelo sistema PT-TM06-ETRS89)	**PT-TM06/ETRS89** - European Terrestrial Reference System 1989

Arquipélago dos Açores	Arquipélago da Madeira	Regiões Autónomas
Datum S. Braz - S. Miguel (Grupo Oriental do Arquipélago dos Açores) **Datum Base SW - Graciosa** (Grupo Central do Arquipélago dos Açores) **Datum Observatório** - Flores (Grupo Ocidental do Arquipélago dos Açores)	**Datum Base SE** - Porto Santo (Arquipélago da Madeira)	**PTRA08-UTM/ITRF93** - realização do International Terrestrial Reference Frame 1993

Centro de Informação Geoespacial do Exército (CIGeoE)

https://www.igeoe.pt/index.php?id=38&cat=3

Portugal Continental	
Datum Lisboa militares (Obsoleto - Substituído pelo sistema TM/WGS84)	**WGS84 / TM (Gauss-Kruger)**

Regiões Autónomas
WGS 84 / UTM

TIPOS DE COORDENADAS

Coordenadas	V.G. Aboboreira (Beja) PT-TM06-ETRS89
Cartesianas (*X*, *Y*, *Z*)	*X*= 4993821.5571 m *Y*= -676850.4038 m *Z*= 3896819.7516 m
Geodésicas ou geográficas (ϕ, λ, *h*)	ϕ= 37° 53’ 58,7635” N λ= 07° 43’ 07,2999” W Gr *h*= 257,85 m
Retangulares (*M*, *P*)	*M*= 36 448,61 m *P*= -196 253,96 m

TRANSFORMAÇÃO ENTRE COORDENADAS

TRANSFORMAÇÃO DE COORDENADAS NUM MESMO *DATUM*

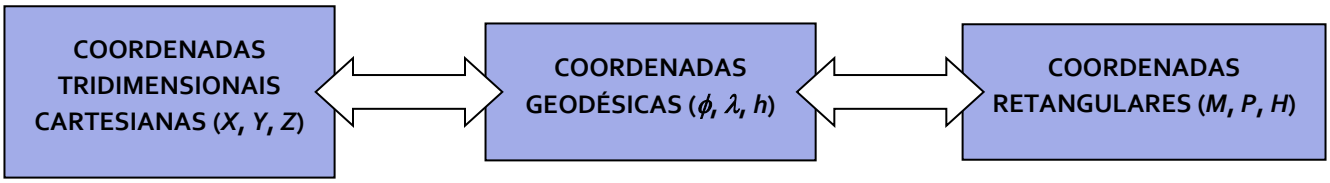

TRANSFORMAÇÃO DE COORDENADAS ENTRE DIFERENTES *DATA*

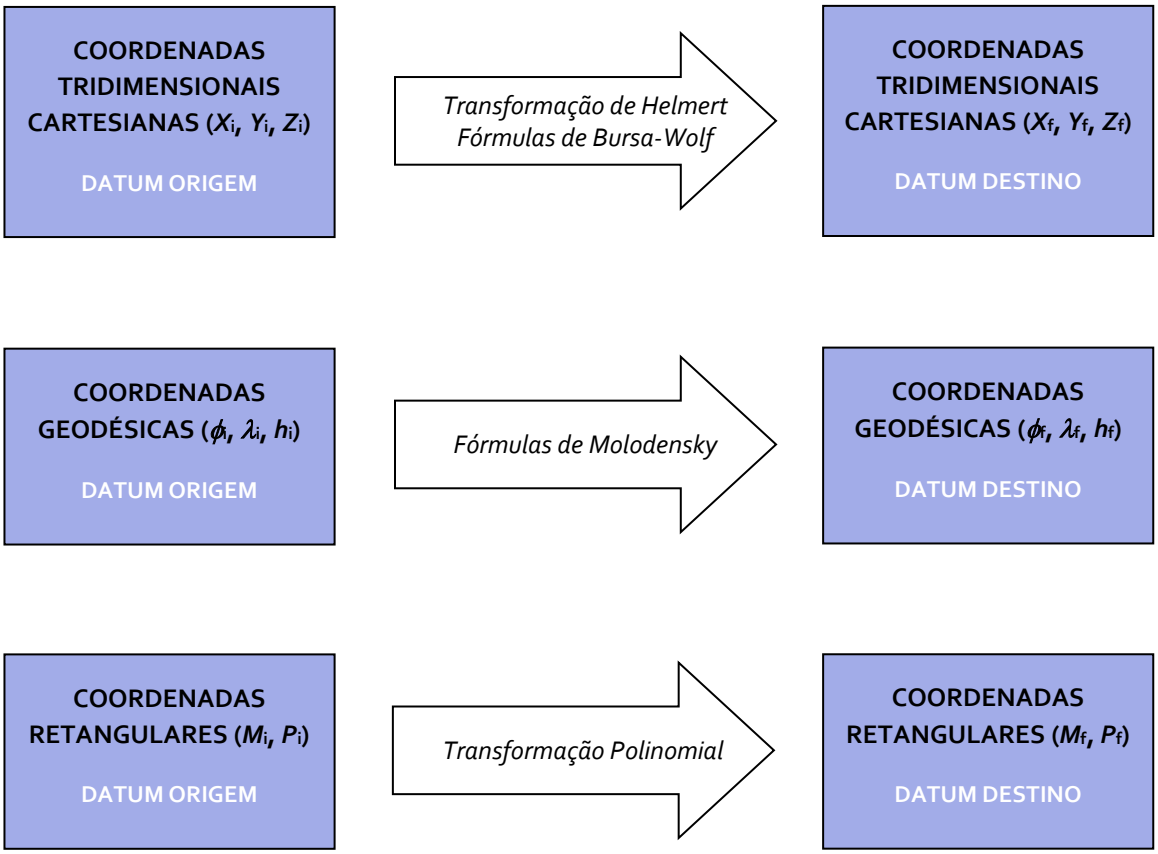

EXERCÍCIO 1

Executar um programa, numa linguagem escolhida pelos alunos, que realize a transformação direta das coordenadas geodésicas (ϕ, λ) dos seguintes vértices geodésicos nas correspondentes coordenadas retangulares (*M*, *P*).

V.G. Aboboreira (Beja)			V. G. Cabeço da Ponta (Porto Santo - Madeira)
PT-TM06/ETRS89	**Datum Lisboa**	**Datum 73**	**PTRA08-UTM/ITRF93**
ϕ= 37° 53' 58,7635" N	ϕ= 37° 53' 53,17608" N	ϕ= 37° 53' 56,01135" N	ϕ= 33° 02' 15,2697" N
λ= 07° 43' 07,2999" WGr	λ= 07° 43' 03,09455" WGr	λ= 07° 43' 10,59207" WGr	λ= 16° 21' 41,8679" WGr
h= 257,85 m	*h*= 208,7901 m	*h*= 204,8015 m	*h*= 32,27 m
M= 36 448,61 m	*M*= 36 448,0117 m	*M*= 36 445,0373 m	*M*= 372 851,2519 m
P= -196 253,96 m	*P*= -196 254,9317 m	*P*= -196 255,3140 m	*P*= 3 656 276,3028 m

A transformação direta das coordenadas geodésicas (ϕ, λ) de um ponto nas correspondentes coordenadas planas (*x*, *y*) através da projeção de Gauss (também conhecida por Transversa de Mercator) é definida por via analítica através das fórmulas obtidas por desenvolvimento em série:

$$y = k_0.(\sigma + \frac{\lambda^2}{2} \cdot N \cdot sin\phi.cos\phi + \frac{\lambda^4}{24} \cdot N \cdot sin\phi.cos^3\phi.k_2 + \frac{\lambda^6}{720} \cdot N \cdot sin\phi.cos^5\phi.k_4 + \frac{\lambda^8}{40320} \cdot N \cdot sin\phi.cos^7\phi.k_6)$$

$$x = k_0.(\lambda.N.cos\phi + \frac{\lambda^3}{6} \cdot N cos^3\phi.k_1 + \frac{\lambda^5}{120} \cdot N cos^5\phi.k_3 + \frac{\lambda^7}{5040} \cdot N cos^7\phi.k_5)$$

sendo k_0 o fator de escala, σ o comprimento do arco de meridiano desde o paralelo origem até ao paralelo do ponto, λ a diferença de longitude entre o ponto e o meridiano central da projecção (λ-λ_0), ϕ a latitude geográfica do ponto, *N* a grande normal à latitude ϕ:

$$N = \frac{a}{\left(1 - e^2.sin^2\phi\right)^{\frac{1}{2}}}$$

(a, e^2) os parâmetros característicos do elipsóide de referência e ρ o raio de curvatura do meridiano à latitude ϕ:

$$\rho = \frac{a.\left(1-e^2\right)}{\left(1-e^2.sin^2\phi\right)^{\frac{3}{2}}}$$

$$e^2 = f\cdot(2-f)$$

onde e é a excentricidade do elipsóide e f é o achatamento do elipsóide; e ainda

$$k_1 = \frac{N}{\rho} - tg^2\phi$$

$$k_2 = \frac{N}{\rho} + 4\cdot\frac{N^2}{\rho^2} - tg^2\phi$$

$$k_3 = 4\cdot\frac{N^3}{\rho^3}\cdot(1-6\cdot tg^2\phi) + \frac{N^2}{\rho^2}\cdot(1+8\cdot tg^2\phi) - 2\cdot\frac{N}{\rho}\cdot tg^2\phi + tg^4\phi$$

$$k_4 = 8\cdot\frac{N^4}{\rho^4}\cdot(11-24\cdot tg^2\phi) - 28\cdot\frac{N^3}{\rho^3}\cdot(1-6\cdot tg^2\phi) + \frac{N^2}{\rho^2}\cdot(1-32\cdot tg^2\phi) - 2\cdot\frac{N}{\rho}\cdot tg^2\phi + tg^4\phi$$

$$k_5 = 61 - 479\cdot tg^2\phi + 179\cdot tg^4\phi - tg^6\phi$$

$$k_6 = 1385 - 3111\cdot tg^2\phi + 543\cdot tg^4\phi + tg^6\phi$$

Na projeção de Gauss, aplicada à cartografia portuguesa, usa-se um factor de escala k_0= 1, dada a pequena largura da nossa faixa continental. A projecção UTM é a projeção de Gauss aplicada a cada um dos 60 fusos, de 6° cada, em que podemos dividir o globo terrestre, tomando-se k_0= 0,9996 (valor escolhido de modo a tornar iguais as deformações da carta no meridiano médio e nos meridianos limítrofes do fuso).

O comprimento aproximado do arco de meridiano σ entre quaisquer duas latitudes ϕ_0 e ϕ é determinado através de:

$$\sigma = a\cdot\left(1-e^2\right)\cdot\left\{A\cdot\left(\phi-\phi_0\right) - \frac{B}{2}\cdot\left(\sin 2\phi - \sin 2\phi_0\right) + \frac{C}{4}\cdot\left(\sin 4\phi - \sin 4\phi_0\right) - \right.$$
$$\left. -\frac{D}{6}\cdot\left(\sin 6\phi - \sin 6\phi_0\right) + \frac{E}{8}\cdot\left(\sin 8\phi - \sin 8\phi_0\right) - \frac{F}{10}\cdot\left(\sin 10\phi - \sin 10\phi_0\right)\right\}$$

com

$$A = 1 + \frac{3}{4} \cdot e^2 + \frac{45}{64} \cdot e^4 + \frac{175}{256} \cdot e^6 + \frac{11025}{16384} \cdot e^8 + \frac{43659}{65536} \cdot e^{10} + \ldots$$

$$B = \frac{3}{4} \cdot e^2 + \frac{15}{16} \cdot e^4 + \frac{525}{512} \cdot e^6 + \frac{2205}{2048} \cdot e^8 + \frac{72765}{65536} \cdot e^{10} + \ldots$$

$$C = \frac{15}{64} \cdot e^4 + \frac{105}{256} \cdot e^6 + \frac{2205}{4096} \cdot e^8 + \frac{10395}{16384} \cdot e^{10} + \ldots$$

$$D = \frac{35}{512} \cdot e^6 + \frac{315}{2048} \cdot e^8 + \frac{31185}{131072} \cdot e^{10} + \ldots$$

$$E = \frac{315}{16384} \cdot e^8 + \frac{3465}{65536} \cdot e^{10} + \ldots$$

$$F = \frac{3465}{131072} \cdot e^{10} + \ldots$$

	PT-TM06/ETRS89	Datum Lisboa	Datum 73	PTRA08-UTM/ITRF93
Elipsoide de referência:	GRS80 a = 6 378 137 m f = 1 / 298,257 222 101	Hayford (ou Internacional 1924) a = 6 378 388 m f = 1/297	Hayford (ou Internacional 1924) a = 6 378 388 m f = 1/297	GRS80 a = 6 378 137 m f = 1 / 298,257 222 101
Projeção cartográfica:	Transversa de Mercator	Transversa de Mercator	Transversa de Mercator	Transversa de Mercator
Latitude da origem das coordenadas retangulares:	39° 40' 05'',73 N	39° 40' 00'' N	39° 40' 00'' N	0°
Longitude da origem das coordenadas retangulares:	08° 07' 59'',19 W	08° 07' 54'',862 W	08° 07' 54'',862 W	33° W (fuso 25) 27° W (fuso 26) 15° W (fuso 28)
Falsa origem das coordenadas retangulares:	Em M: 0 m Em P: 0 m	Em M: 0 m Em P: 0 m	Em M: +180,598 m Em P: -86,990 m	Em M: +500 000 m Em P: 0 m
Coeficiente de redução de escala no meridiano central:	1,0	1,0	1,0	0,9996

EXERCÍCIO 2

Executar um programa, numa linguagem escolhida pelos alunos, que realize a transformação inversa das coordenadas retangulares (*M*, *P*) dos vértices geodésicos utilizados no exercício 1 nas correspondentes coordenadas geodésicas (ϕ, λ).

Para efectuar a transformação inversa das coordenadas planas Gauss (ou UTM) nas correspondentes coordenadas geodésicas basta utilizar um processo iterativo:

1) Toma-se como ponto de partida um valor aproximado para ϕ (ϕ_{ap}), saído de um cálculo anterior ou considerando um valor aproximado para o arco de meridiano σ:

$$\sigma_{ap} = \frac{P}{k_0}$$

sendo *P* a distância à perpendicular; donde a primeira aproximação para ϕ é dada por:

$$\phi = \phi_0 + \frac{\sigma_{ap}}{A \cdot a \cdot \left(1 - e^2\right)}$$

2) Com base neste valor aproximado da latitude recalcula-se o comprimento de arco de meridiano σ usando a expressão:

$$\sigma = a \cdot \left(1 - e^2\right) \cdot \left\{ A \cdot \left(\phi - \phi_0\right) - \frac{B}{2} \cdot \left(\sin 2\phi - \sin 2\phi_0\right) + \frac{C}{4} \cdot \left(\sin 4\phi - \sin 4\phi_0\right) - \right.$$
$$\left. - \frac{D}{6} \cdot \left(\sin 6\phi - \sin 6\phi_0\right) + \frac{E}{8} \cdot \left(\sin 8\phi - \sin 8\phi_0\right) - \frac{F}{10} \cdot \left(\sin 10\phi - \sin 10\phi_0\right) \right\}$$

3) Com este novo valor para σ podemos determinar a correcção a aplicar a ϕ através de:

$$\Delta\phi = \frac{\left(\sigma_{ap} - \sigma\right)}{\rho}$$

onde

$$\rho = \frac{a.\left(1 - e^2\right)}{\left(1 - e^2.\sin^2\phi\right)^{\frac{3}{2}}}$$

sendo o novo valor da latitude igual a:

$$\phi' = \phi + \Delta\phi$$

4) Entra-se de seguida num processo iterativo, recalculando σ, ρ e $\Delta\phi$ e o novo valor da ϕ' até que $\Delta\phi$ seja inferior à precisão desejada (10^{-10});

5) Com o valor da latitude ϕ' resultante do processo iterativo, calcula-se a latitude e longitude do ponto, através das seguintes expressões:

$$\phi = \phi' - \left(\frac{t}{k_0 \cdot \rho}\right) \cdot \left(\frac{M^2}{2 \cdot k_0 \cdot N}\right) + \left(\frac{t}{k_0 \cdot \rho}\right) \cdot \left(\frac{M^4}{24 \cdot k_0^{\,3} \cdot N^3}\right) \cdot \left(-4\psi^2 + 9\psi \cdot \left(1 - t^2\right) + 12t^2\right) -$$
$$- \left(\frac{t}{k_0 \cdot \rho}\right) \cdot \left(\frac{M^6}{720 \cdot k_0^{\,5} \cdot N^5}\right) \cdot \left(8\psi^4 \cdot \left(11 - 24t^2\right) - 12\psi^3 \cdot \left(21 - 71t^2\right) + 15\psi^2 \cdot \left(15 - 98t^2 + 15t^4\right) +\right.$$
$$\left. + 180\psi \cdot \left(5t^2 - 3t^4\right) - 360t^4\right) + \left(\frac{t}{k_0 \cdot \rho}\right) \cdot \left(\frac{M^8}{40320 \cdot k_0^{\,7} \cdot N^7}\right) \cdot \left(1385 + 3633t^2 + 4095t^4 + 1575t^6\right)$$

$$\left(\lambda - \lambda_0\right) \cdot \cos\phi' = \left(\frac{M}{k_0 \cdot N}\right) - \left(\frac{M^3}{6 \cdot k_0^{\,3} \cdot N^3}\right) \cdot \left(\psi + 2t^2\right) +$$
$$+ \left(\frac{M^5}{120 \cdot k_0^{\,5} \cdot N^5}\right) \cdot \left(-4\psi^3 \cdot \left(1 - 6t^2\right) + \psi^2 \cdot \left(9 - 68t^2\right) + 72\psi t^2 + 24t^4\right) -$$
$$- \left(\frac{M^7}{5040 \cdot k_0^{\,7} \cdot N^7}\right) \cdot \left(61 + 662t^2 + 1320t^4 + 720t^6\right)$$

sendo M a distância à meridiana, $\psi = \dfrac{N}{\rho}$, calculado com o valor da latitude ϕ', e $t = tg\phi'$.

EXERCÍCIO 3

Executar um programa, numa linguagem escolhida pelos alunos, que realize a transformação direta entre coordenadas geodésicas (ϕ, λ, h) dos seguintes vértices geodésicos nas correspondentes coordenadas cartesianas tridimensionais (X, Y, Z).

V.G. Aboboreira (Beja)	V. G. Cabeço da Ponta (Porto Santo - Madeira)
PT-TM06/ETRS89	**PTRA08-UTM/ITRF93**
ϕ= 37° 53' 58,7635" N	ϕ= 33° 02' 15,2697" N
λ= 07° 43' 07,2999" WGr	λ= 16° 21' 41,8679" WGr
h= 257,85 m	h= 32,27 m
X= 4993821,5571 m	X= 5135480,8889 m
Y= -676850,4038 m	Y= -1507717,9053 m
Z= 3896819,7516 m	Z= 3457470,4300 m

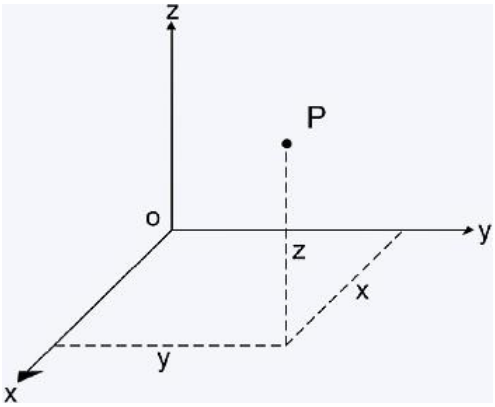

Considerando um triedro cartesiano OXYZ centrado com o elipsóide de referência, com o eixo dos ZZ coincidente com o seu eixo de revolução, com o eixo dos XX assente no semi-plano origem das longitudes geodésicas e o eixo dos YY escolhido de modo a tornar o triedro directo, as coordenadas geodésicas (ϕ, λ, h) de um ponto genérico relacionam-se com as suas coordenadas cartesianas tridimensionais (X, Y, Z) por meio das seguintes expressões:

$$X = (N+h)\cdot\cos\phi\cdot\cos\lambda$$
$$Y = (N+h)\cdot\cos\phi\cdot\sin\lambda$$
$$Z = \left[\left(1-e^2\right)\cdot N + h\right]\cdot\sin\phi$$

sendo N a grande normal ao elipsóide de referência à latitude ϕ, h a altitude elipsoidal do ponto e (a, e^2) os seus parâmetros de forma. Estas expressões correspondem à transformação directa das coordenadas geodésicas (ϕ, λ, h) de um ponto nas correspondentes coordenadas cartesianas tridimensionais (X, Y, Z).

EXERCÍCIO 4

Executar um programa, numa linguagem escolhida pelos alunos, que realize a transformação inversa entre coordenadas cartesianas tridimensionais (*X*, *Y*, *Z*) dos vértices geodésicos utilizados no exercício 3 nas correspondentes coordenadas geodésicas (ϕ, λ, *h*).

A transformação inversa das coordenadas cartesianas tridimensionais (*X*, *Y*, *Z*) de um ponto nas correspondentes coordenadas geodésicas (ϕ, λ, *h*) é executada recorrendo a um processo iterativo:

1) A longitude λ pode ser facilmente calculada a partir das coordenadas cartesianas tridimensionais utilizando a seguinte expressão:

$$\lambda = arctg\left(\frac{Y}{X}\right)$$

2) A latitude é obtida por um processo iterativo dado que as quantidades ϕ e *h* são dependentes uma da outra, pelo que se utiliza um valor aproximado para a latitude o qual é calculado por:

$$\phi_{ap} = arctg\left(\frac{Z}{P\cdot\left(1-e^2\right)}\right)$$

com *P* igual a:

$$P = \left(X^2 + Y^2\right)^{1/2}$$

3) Com base neste valor aproximado da latitude calcula-se o valor de *N*, e em seguida o valor para a altitude elipsoidal *h* usando a expressão:

$$h = \frac{P}{\cos\phi} - N$$

4) O processo iterativo continua recalculando o valor de ϕ, com *N* e *h* calculados no passo anterior, utilizando a expressão:

$$\phi = arctg\left(\frac{Z + e^2\cdot N\cdot\sin\phi}{P}\right)$$

5) Com este novo valor da latitude ϕ, recalcula-se o valor de *N*, da altitude elipsoidal *h* e em seguida um novo valor para a latitude ϕ e assim sucessivamente até alcançar a precisão desejada para a transformação (ϕ-ϕ_{i-1} =10^{-10}).

EXERCÍCIO 5

Executar um programa, numa linguagem escolhida pelos alunos, que realize a transformação entre as coordenadas cartesianas tridimensionais (*X*, *Y*, *Z*) - Transformação de Helmert/Fórmulas de Bursa-Wolf - de dois *data* distintos.

Ponto	
Datum 73	**PT-TM06/ETRS89**
X= 4815286 m	*X*= 4815062,1368 m
Y= -578951 m	*Y*= -578841,2009 m
Z= 4129745 m	*Z*= 4129782,0548 m

A transformação de sete parâmetros de Helmert, expressa em formato matricial, é designada por fórmula de Bursa-Wolf e tem a seguinte forma:

$$\begin{bmatrix} X_n \\ Y_n \\ Z_n \end{bmatrix} = \begin{bmatrix} \Delta X \\ \Delta Y \\ \Delta Z \end{bmatrix} + (1+\alpha)\cdot \begin{bmatrix} 1 & -R_Z & R_Y \\ R_Z & 1 & -R_X \\ -R_Y & R_X & 1 \end{bmatrix} \cdot \begin{bmatrix} X \\ Y \\ Z \end{bmatrix}$$

onde (X, Y, Z) são as coordenadas de um dado ponto no sistema de referência geocêntrico origem, (X_n, Y_n, Z_n) são as coordenadas desse mesmo ponto no sistema de referência geocêntrico destino, (ΔX, ΔY, ΔZ) são as componentes do vetor que une os centros dos dois elipsóides, (R_X, R_Y, R_Z) são os ângulos de rotação em torno dos eixos de referencial de origem e α é o factor de escala (expresso em partes por milhão - ppm).

Nota: A fórmula apresentada encontra-se em conformidade com a norma ISO 19111:2007. No entanto, é de ter em conta outras versões utilizadas em alguns programas que se reflectem nos sinais e/ou no sentido das rotações.

De seguida apresentam-se os parâmetros da transformação de Bursa-Wolf do datum Lisboa e datum 73 para PT-TM06-ETRS89 retirados do sítio da Direção-Geral do Território (http://www.dgterritorio.pt/cartografia_e_geodesia/geodesia/transformacao_de_coordenadas/parametros_de_transformacao_de_coordenadas/portugal_continental/bursa_wolf_do_datum_lisboa_e_datum_73_para_pt_tm06_etrs89/) em fevereiro de 2017.

Parâmetros de Transformação de Bursa-Wolf do Datum Lisboa e Datum 73 para PT-TM06-ETRS89		
	Datum Lisboa para PT-TM06/ETRS89	**Datum 73 para PT-TM06/ETRS89**
ΔX (m)	-283,088	-230,994
ΔY (m)	-70,693	+102,591
ΔZ (m)	+117,445	+25,199
R_X (")	-1,157	+0,633
R_Y (")	+0,059	-0,239
R_Z (")	-0,652	+0,900
α (ppm)	-4,058	+1,950

EXERCÍCIO 6

Executar um programa, numa linguagem escolhida pelos alunos, que realize a transformação entre as coordenadas geodésicas (ϕ, λ, h) - Fórmulas de Molodensky - de dois *data* distintos.

Ponto	
Datum 73	**PT-TM06/ETRS89**
ϕ= 40° 36' 10" N	ϕ= 40° 36' 12,92913" N
λ= 6° 51' 17" WGr	λ= 6° 51' 13,48258" WGr
h= 826 m	h= 884,0728 m

A transformação de Molodensky tem cinco parâmetros tendo a seguinte forma:

$$\begin{cases} \phi_n = \phi + \dfrac{-\Delta X \sin\phi\cos\lambda - \Delta Y \sin\phi\sin\lambda + \Delta Z\cos\phi + \Delta a \dfrac{e^2 N \sin\phi\cos\phi}{a} + \Delta f \sin\phi\cos\phi\left(\dfrac{a}{b}\rho + \dfrac{b}{a}N\right)}{\rho + h} \\ \lambda_n = \lambda + \dfrac{-\Delta X \sin\lambda + \Delta Y\cos\lambda}{(N+h)\cos\phi} \\ h_n = h + \Delta X\cos\phi\cos\lambda + \Delta Y\cos\phi\sin\lambda + \Delta Z\sin\phi - \Delta a\left(\dfrac{a}{N}\right) + \Delta f\left(\dfrac{b}{a}N\sin^2\phi\right) \end{cases}$$

onde ϕ_n, λ_n, h_n são a latitude, longitude (em radianos) e a altitude elipsoidal (em metros) a obter, ϕ, λ, h são a latitude, longitude (em radianos) e a altitude elipsoidal (em metros) originais, ΔX, ΔY, ΔZ as componentes do vetor que une os centros dos dois elipsóides, a, b os semi-eixos maior e menor do elipsóide origem, e, f a primeira excentricidade e o achatamento do elipsóide origem, Δa, Δf a diferença entre os semi-eixos maiores e os achatamentos dos dois elipsóides, N o raio de curvatura do primeiro vertical (Grande Normal) e ρ o raio de curvatura do meridiano.

$$b = a \cdot (1 - f)$$

De seguida apresentam-se os parâmetros da transformação de Molodensky do datum Lisboa e datum 73 para PT-TM06-ETRS89 retirados do sítio da Direção-Geral do Território (http://www.dgterritorio.pt/cartografia_e_geodesia/geodesia/transformacao_de_coordenadas/parametros_de_transformacao_de_coordenadas/portugal_continental/molodensky_do_datum_lisboa_e_datum_73_para_pt_tm06_etrs89/) em fevereiro de 2017.

Parâmetros de Transformação de Molodensky do Datum Lisboa e Datum 73 para PT-TM06-ETRS89		
	Datum Lisboa para PT-TM06/ETRS89	**Datum 73 para PT-TM06/ETRS89**
ΔX (m)	-303.861	-223.150
ΔY (m)	-60.693	+110.132
ΔZ (m)	+103.607	+36.711
Δa (m)	-251.000	-251.000
Δf (m)	$-1.4192686 \times 10^{-5}$	$-1.4192686 \times 10^{-5}$

EXERCÍCIO 7

Executar um programa, numa linguagem escolhida pelos alunos, que realize a transformação entre as coordenadas retangulares (*M*, *P*) - Transformação Polinomial - de dois *data* distintos.

Ponto	
Datum 73	**PT-TM06/ETRS89**
M= 20000 m	*M*= 19999,7773 m
P= 20000 m	*P*= 20000,1413 m
h= 100 m	*h*= 155,6977 m

A transformação polinomial de grau 2 permite transformar coordenadas retangulares num determinado datum nas coordenadas retangulares num outro datum:

$$M_n = a_0 + a_1 u + a_2 v + a_3 u^2 + a_4 uv + a_5 v^2$$
$$P_n = b_0 + b_1 u + b_2 v + b_3 u^2 + b_4 uv + b_5 v^2$$

onde M_n, P_n são as coordenadas rectangulares a obter, X, Y as coordenadas rectangulares originais, a_i, b_i os coeficientes de transformação, X_0, Y_0, h, k os parâmetros de normalização e u e v têm a seguinte forma:

$$u = \frac{X - X_0}{h} \qquad v = \frac{Y - Y_0}{k}$$

De seguida apresentam-se os parâmetros da transformação polinomial do datum Lisboa e datum 73 para PT-TM06-ETRS89 retirados do sítio da Direção-Geral do Território (http://www.dgterritorio.pt/cartografia_e_geodesia/geodesia/transformacao_de_coordenadas/parametros_de_transformacao_de_coordenadas/portugal_continental/polinomios_de_grau_2_do_datum_lisboa_e_datum_73_para_pt_tm06_etrs89/) em fevereiro de 2017.

Coeficientes de Transformação Polinomial de Grau 2 do Datum Lisboa e Datum 73 para PT-TM06-ETRS89		
	Datum Lisboa para PT-TM06/ETRS89	**Datum 73 para PT-TM06/ETRS89**
a_0	+1,38051	+0,28961
a_1	+129998,56256	+129999,16977
$a2$	-1,69483	-5,26888
$a3$	-0,57226	+0,32257
$a4$	-2,9606	-0,87853
$a5$	-2,45601	-1,22237
$b0$	+0,80894	-0,08867
$b1$	+1,31669	+2,39595
$b2$	+279995,74505	+279997,91435
$b3$	+0,24888	+0,15146
$b4$	+2,65999	+1,11109
$b5$	-3,86484	-1,06143
X_0	0	0
Y_0	0	0
h	+130000	+130000
k	+280000	+280000

EXERCÍCIO 8

Considerando as coordenadas geodésicas e as correspondentes coordenadas retangulares dos vértices geodésicos ABOBOREIRA (Beja, Baixo Alentejo) e CABEÇUDO (Mogadouro, Trás-os-Montes), calcule a:

Coordenadas PT-TM06-ETRS89	**V.G. Aboboreira**	**V.G. Cabeçudo**
Geodésicas ou geográficas (ϕ, λ)	ϕ= 37° 53' 58,7635" N λ= 07° 43' 07,2999" W Gr	ϕ= 41° 19' 50,6809" N λ= 06° 26' 02,2698" W Gr
Retangulares (*M*, *P*)	*M*= 36 448,61 m *P*= -196 253,96 m	*M*= 142 243,53 m *P*= 186 002,69 m

a) deformação linear *k* em cada um dos vértices;

b) convergência de meridianos γ em cada um dos vértices;

c) correção tangente à corda β'' para a distância entre os 2 vértices;

d) correção de redução dos comprimentos finitos $s_1 - s$ para a distância entre os 2 vértices[1].

$$k = 1 + \frac{x^2}{2 \cdot \rho_0 \cdot N_0}$$

$$\gamma = -(\lambda - \lambda_0) \cdot \sin\phi$$

$$\beta'' = \frac{1}{6 \cdot \rho_0 \cdot N_0 \cdot \sin 1''} \cdot (2 \cdot x_A + x_B) \cdot (y_B - y_A)$$

$$s_1 - s = \frac{s_1}{6 \cdot \rho_0 \cdot N_0} \cdot \left(x_B^2 + x_B \cdot x_A + x_A^2\right)$$

[1] Para calcular o valor de s_1, ou seja a geodésica entre os 2 vértices geodésicos, aceda ao seguinte link: https://geographiclib.sourceforge.io/cgi-bin/GeodSolve

Online geodesic calculations using the GeodSolve utility

Geodesic calculation:

- (●) Inverse: *lat1 lon1 lat2 lon2* → *azi1 azi2 s12*
- ( ) Direct: *lat1 lon1 azi1 s12* → *lat2 lon2 azi2*

Input (ex. «`40.6 -73.8 49°01'N 2°33'E`» [inverse], «`40d38'23"N 073d46'44"W 53d30' 5850e3`» [direct]):

41.33074469 -6.433963833 37.89965653 -7.718694417

Output format:	(●) decimal degrees	( ) degrees minutes seconds
Heading at point 2:	(●) forward azimuth	( ) back azimuth
Longitude:	(●) reduce to [−180°,180°]	( ) unroll
Output precision:	1mm 0.0001"	
Equatorial radius:	6378137	meters
Flattening:	1/298.257222101	

Select action:

Submit Reset

Geodesic (input in black, output in blue):

```
ellipsoid (a f)      = 6378137 1/298.257222101
status               = OK

lat1 lon1 fazi1 (°) = 41.33074469 -6.43396383 -163.43634739
lat2 lon2 fazi2 (°) = 37.89965653 -7.71869442 -164.25591684
s12 (m)              = 396583.142
```

EXERCÍCIO 9

Sabendo que os coeficientes da expressão do módulo da deformação linear na projeção de Bonne são respetivamente $e = 1 + \lambda^2(\sin\phi - r/R)^2$, $f = -\lambda(\sin\phi - r/R)$, $g = 1$, calcule os:

a) elementos da elipse de Tissot (semieixo maior e menor e respetivas direções);

b) módulos da deformação angular máxima e os respetivos azimutes dessas deformações;

para um ponto com as seguintes coordenadas ϕ= 50° N, λ= 10° EGr, sobre o elipsóide de Hayford (a= 6 378 388 m; f = 1/297). Considere o seguinte valor para a latitude da origem da projeção ϕ_0= 45° N.

$$R = R_0 - \sigma$$

$$R_0 = N_0 \cdot \cot\phi_0$$

$$r = N \cdot \cos\phi$$

$$\begin{cases} k_1 = \sqrt{\frac{1}{2} \cdot \left[(e+g) + \sqrt{(e-g)^2 + 4 \cdot f^2} \right]} \\ k_2 = \sqrt{\frac{1}{2} \cdot \left[(e+g) - \sqrt{(e-g)^2 + 4 \cdot f^2} \right]} \end{cases}$$

$$tg2\alpha = \frac{2f}{(e-g)}$$

$$tg\delta_m = \pm\frac{1}{2}\left(\sqrt{\frac{k_1}{k_2}} - \sqrt{\frac{k_2}{k_1}} \right)$$

$$tg\alpha_m = \pm\sqrt{\frac{k_2}{k_1}}$$

nestas equações ***e***, ***f*** e ***g*** são os valores das equações que se encontram em cima no enunciado do exercício, enquanto que nas expressões seguintes ***a***, ***e*** e ***f***, referem-se, respetivamente, ao semieixo maior, à excentricidade e achatamento do elipsóide.

$$e^2 = f \cdot (2 - f)$$

$$N = \frac{a}{\left(1 - e^2 . sin^2\phi\right)^{\frac{1}{2}}}$$

$$\sigma = a \cdot \left(1 - e^2\right) \cdot \left\{ A \cdot \left(\phi - \phi_0\right) - \frac{B}{2} \cdot \left(\sin 2\phi - \sin 2\phi_0\right) + \frac{C}{4} \cdot \left(\sin 4\phi - \sin 4\phi_0\right) - \right.$$

$$\left. - \frac{D}{6} \cdot \left(\sin 6\phi - \sin 6\phi_0\right) + \frac{E}{8} \cdot \left(\sin 8\phi - \sin 8\phi_0\right) - \frac{F}{10} \cdot \left(\sin 10\phi - \sin 10\phi_0\right) \right\}$$